算数ドリル

アレイ図のよみ

No.　1

年　組　名前

●は，ぜんぶで　いくつ　ありますか。かけ算の　しきで　こたえましょう。

①

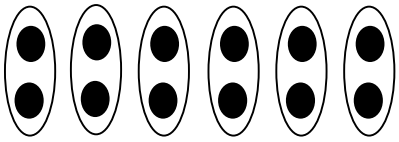

しき　□ × □ ＝ □

②

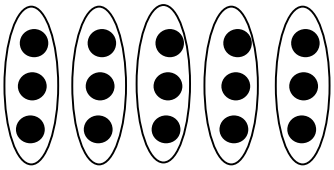

しき　□ × □ ＝ □

③

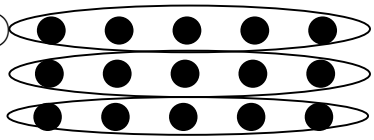

しき　□ × □ ＝ □

④

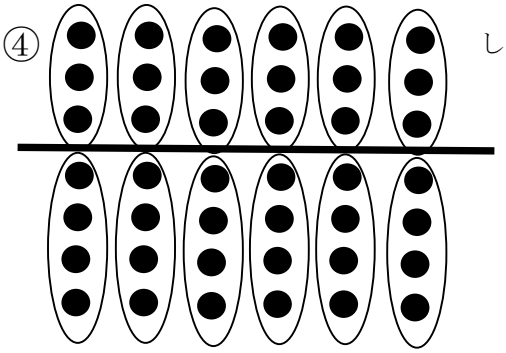

しき　□ × □ ＝ □

□ × □ ＝ □

□ ＋ □ ＝ □

⑤

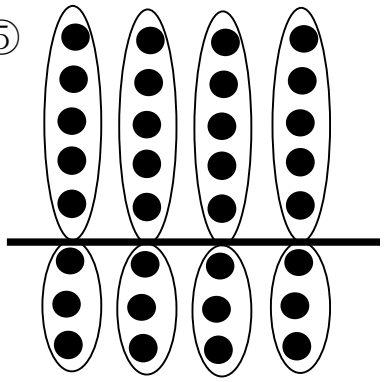

しき　□ × □ ＝ □

□ × □ ＝ □

□ ＋ □ ＝ □